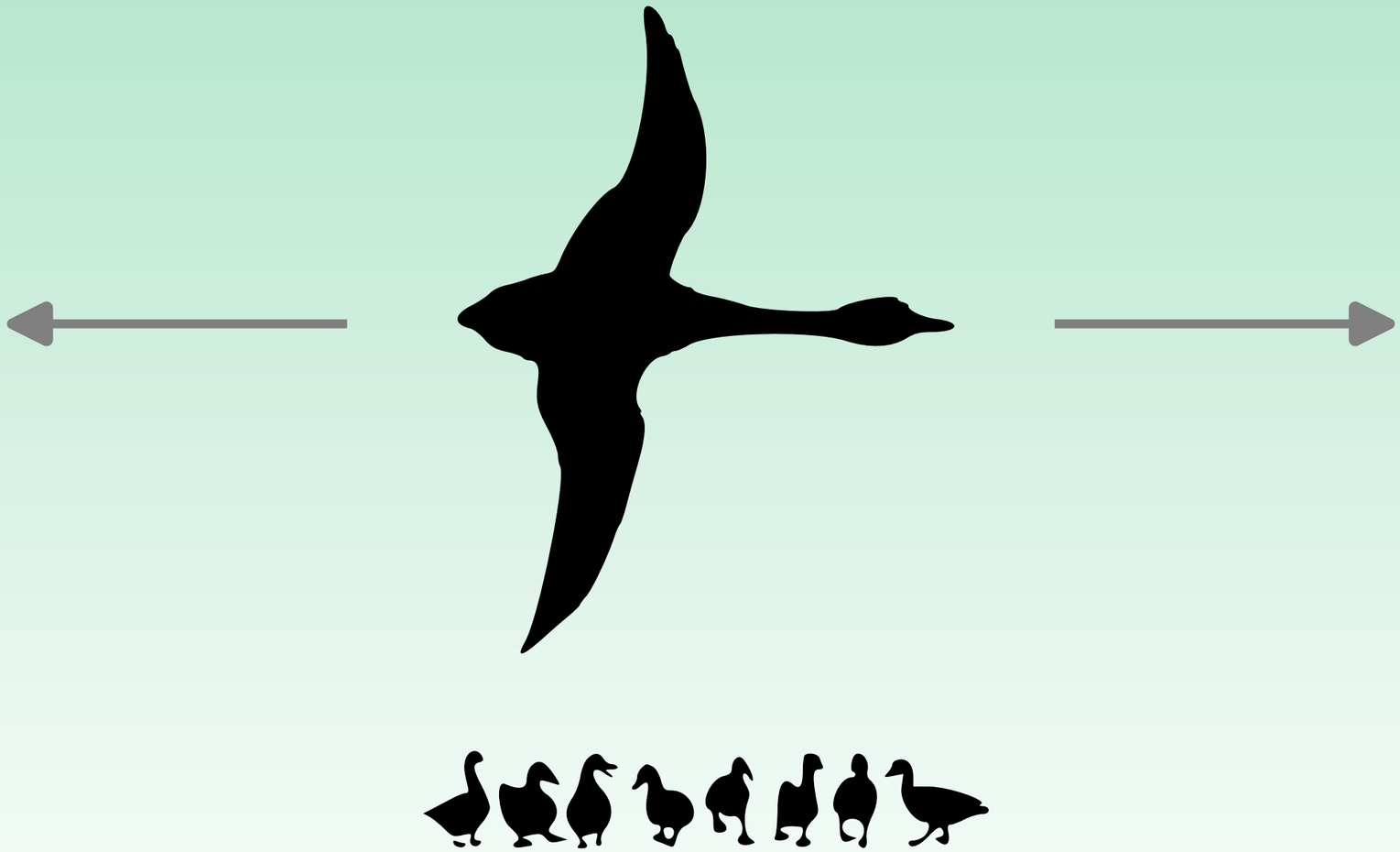

En silhuett förs fram och tillbaka över en stor inhängnad med ankungar. Hur kommer de sannolikt att reagera beroende på hur silhuetten rörs?

UVS BIOLOGER

ungvetenskapssport.se/affisch/biologi

UNG VETENSKAPSSPORT